Mathématiques 1ère EDS	**Chapitre 7 : Produit scalaire dans le plan (définitions)**	**Géométrie**

I – Expressions du produit scalaire :

a) La notion de produit scalaire en physique

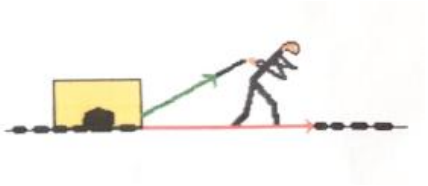

La notion de produit scalaire est apparue pour les besoins de la physique. Le concept est relativement récent et a été introduit au milieu du XIXe siècle .

Principe : En physique, on modélise les « forces » s'exerçant sur un objet par un vecteur : il est caractérisé par sa direction, son sens, et sa longueur dépendant de la valeur de la force.

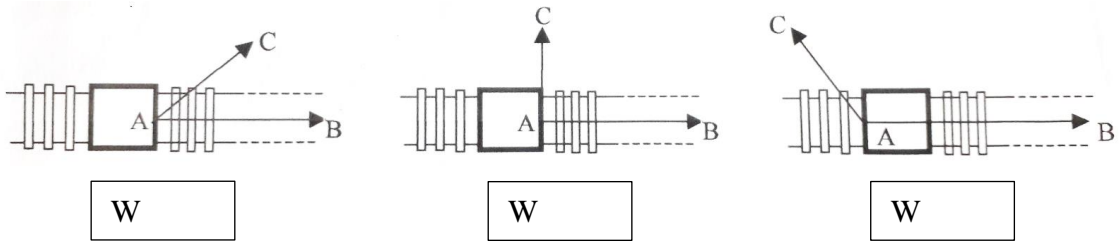

Le **travail d'une force constante** $\overrightarrow{AC}$ durant le déplacement de A vers B est le **nombre réel :**

$W = \overrightarrow{AB}.\overrightarrow{AC}$ on lit $\overrightarrow{AB}$ scalaire $\overrightarrow{AC}$ et l'on obtient un réel .

Conséquence : Le travail W d'une telle force est

- Positif lorsque la force favorise le déplacement (travail moteur)
- Nul lorsque la force ne contribue pas au déplacement (travail nul)
- Négatif lorsque la force s'oppose au déplacement (travail résistant)

b) Définition avec le cosinus :

Définition :

Soient $\vec{u}$ et $\vec{v}$ deux vecteurs tels que $\vec{u} = \overrightarrow{OA}$ et $\vec{v} = \overrightarrow{OB}$

Leur produit scalaire est le nombre réel noté $\boldsymbol{\vec{u}.\vec{v}}$ défini par :

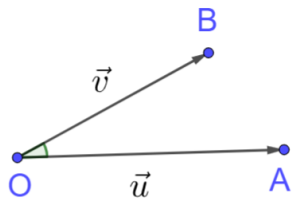

- $\boldsymbol{\vec{u}.\vec{v} = \|\vec{u}\| \times \|\vec{v}\| \times \cos(\vec{u};\vec{v}) = OA \times OB \times \cos\,(\widehat{AOB})}$
- Si $\vec{u} = \vec{0}$ ou $\vec{v} = \vec{0}$, alors $\vec{u}.\vec{v} = 0$
- On appelle carré scalaire du vecteur $\overrightarrow{AB}$, le nombre $\overrightarrow{AB}.\overrightarrow{AB} = \|\overrightarrow{AB}\| = \overrightarrow{AB}^2 = AB^2$

Remarque : Le produit scalaire $\vec{u}.\vec{v}$ est indépendant des représentants des vecteurs $\vec{u}$ et $\vec{v}$. On peut donc choisir des vecteurs $\vec{u}$ et $\vec{v}$ de même origine

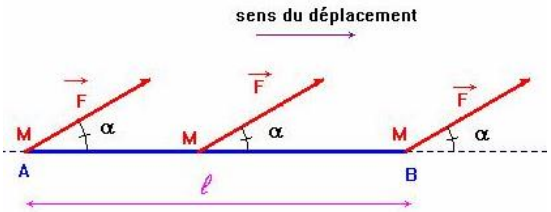

❖ **Exemple d'application en Physique :**

En physique, les forces sont exprimées en Newton (N), les distances en mètres (m) et le travail d'une force lors d'un déplacement s'exprime en Joules (J) et le travail est noté W. 1 Joule correspond donc au travail d'une force de 1 Newton qui déplace son point d'application de 1 mètre.

Dans la situation ci-dessous, calculer le travail de la force $\vec{F}$ sachant que F = 100 N, ℓ = 7,70 cm et α = 30 °

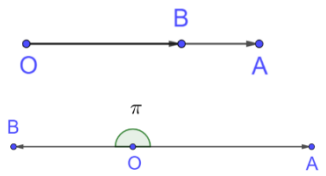

Propriétés :

- Si $\overrightarrow{OA}$ et $\overrightarrow{OB}$ sont colinéaires et de même sens, alors $\overrightarrow{OA}.\overrightarrow{OB} = \mathrm{OA} \times \mathrm{OB}$
- Si $\overrightarrow{OA}$ et $\overrightarrow{OB}$ sont colinéaires et sens contraires, alors $\overrightarrow{OA}.\overrightarrow{OB} = -\mathrm{OA} \times \mathrm{OB}$

En effet, si $\widehat{AOB} = 0$, alors $\cos(\widehat{AOB}) = 1$ et si $\widehat{AOB} = \pi$, alors $\cos(\widehat{AOB}) = -1$

❖ **Exercices d'applications :**

1) Dans des cas suivants, calculer le produit scalaire $\vec{u}.\vec{v}$: avec $\vec{u} = \overrightarrow{OA}$ et $\vec{v} = \overrightarrow{OB}$

a) $\|\vec{u}\| = 2, \|\vec{v}\| = 3$ *et* $\widehat{AOB} = 30°$

b) $\|\vec{u}\| = 8, \|\vec{v}\| = \sqrt{2}$ *et* $\widehat{AOB} = \frac{3\pi}{4}$ radians

2) Déterminer une valeur en radian de l'angle géométrique $\widehat{AOB}$ dans chacun des cas suivants :

a) $\|\vec{u}\| = 6, \|\vec{v}\| = 2$ *et* $\vec{u}.\vec{v} = 6$

b) $\|\vec{u}\| = 2,\ \|\vec{v}\| = \sqrt{3}$ *et* $\vec{u}.\vec{v} = \sqrt{6}$

2)

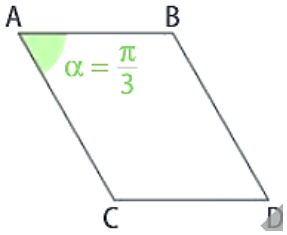

Soit ABDC un parallélogramme tel que AB=4, AC=5 et $\widehat{BAC} = \frac{\pi}{3}$

a) Calculer $\overrightarrow{AB}.\overrightarrow{AC}$ b) Calculer $\overrightarrow{AB}.\overrightarrow{CD}$ c) Calculer $\overrightarrow{DB}.\overrightarrow{CD}$

c) Expression du produit scalaire à l'aide d'un projeté orthogonal :

Définition :

Pour tous vecteurs non nuls $\vec{u} = \overrightarrow{OA}$ et $\vec{v} = \overrightarrow{OB}$, si H est le projeté orthogonal de B sur (OA), alors :

$\vec{u}.\vec{v} = \mathbf{OA} \times \mathbf{OH}$

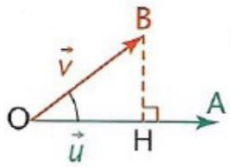

$\vec{u}.\vec{v} = -\mathbf{OA} \times \mathbf{OH}$

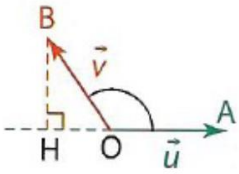

❖ **Démonstration :**

Par définition $\overrightarrow{OA}.\overrightarrow{OB} = OA \times OB \times cos\ (\widehat{AOB})$

- *Dans le cas où* $\overrightarrow{OA}$ *et* $\overrightarrow{OB}$ *sont de même sens , l'angle* $\widehat{AOB}$ *est inférieur à 90°*
  donc $cos(\widehat{AOB}) = cos\ (\widehat{HOB})$*Or dans le triangle HOB, on a* $cos(\widehat{HOB}) = \frac{OH}{OB}$
  Donc $\overrightarrow{OA}.\overrightarrow{OB} = OA \times OB \times cos(\widehat{HOB}) = OA \times OB \times \frac{OH}{OB} = OA \times OH$

- *Dans le cas où* $\overrightarrow{OA}$ *et* $\overrightarrow{OB}$ *sont de sens contraire, l'angle* $\widehat{AOB}$ *est supérieur à 90° donc* $\widehat{AOB} = 180° - \widehat{BOH}$ *et donc* $cos(\widehat{AOB}) = cos(180° - \widehat{BOH}) = -cos\ (\widehat{BOH})$ *, or dans le triangle HOB, on a* $cos(\widehat{HOB}) = \frac{OH}{OB}$

  Donc $\overrightarrow{OA}.\overrightarrow{OB} = OA \times OB \times (-cos(\widehat{HOB})) = OA \times OB \times \left(-\frac{OH}{OB}\right) = -OA \times OH$

❖ **Exercices d'applications :**

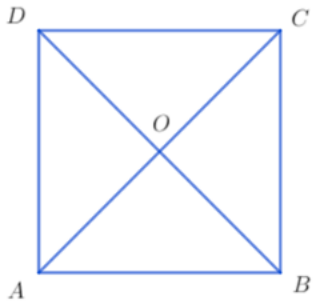

On considère le carré $ABCD$ de centre O et de côté 6.
Calculer les produits scalaires suivants :

1) $\overrightarrow{AD}.\overrightarrow{AO}$ 2) $\overrightarrow{OB}.\overrightarrow{OD}$ 3) $\overrightarrow{BO}.\overrightarrow{BC}$ 4) $\overrightarrow{AO}.\overrightarrow{OC}$ 5) $\overrightarrow{AB}.\overrightarrow{OD}$

d) Produit scalaire et orthogonalité :

Définition et propriété :

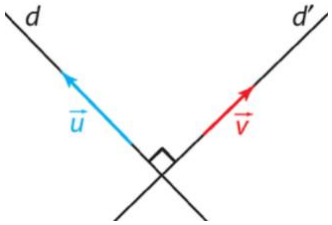

Deux vecteurs non nuls $\vec{u}$ et $\vec{v}$ sont dit **orthogonaux** si les droites qui les supportent sont **perpendiculaires**.

Le vecteur nul est orthogonal à tout vecteur.

Deux vecteurs $\vec{u}$ et $\vec{v}$ sont orthogonaux si et seulement si leur produit scalaire est nul :

$$\vec{u} \perp \vec{v} \quad \Leftrightarrow \quad \vec{u}.\vec{v} = 0$$

❖ **Démonstration :**

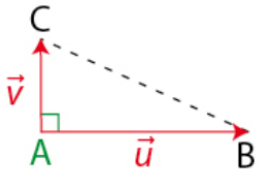

$\vec{u} = \overrightarrow{AB}$ et $\vec{v} = \overrightarrow{AC}$ sont des vecteurs non nuls : $\vec{u}$ est orthogonal à $\vec{v}$ équivaut à A est le projeté orthogonal de C sur la droite (AB), donc $\vec{u}.\vec{v} = AB \times AA = 0$

II – Propriétés du produit scalaire :

Soit $\vec{u}$, $\vec{v}$ et $\vec{w}$ et k un nombre réel, on a pour tous vecteurs $\vec{u}$ et $\vec{v}$

✧ Propriété de symétrie: $\vec{u}.\vec{v} = \vec{v}.\vec{u}$	✧ Opérations sur les produits scalaires : $\vec{u}.(\vec{v}+\vec{w}) = \vec{u}.\vec{v} + \vec{u}.\vec{w}$ $\quad$ $\vec{u}.(k\vec{v}) = k\vec{u}.\vec{v}$.

✧ Identités remarquables :

$(\vec{u}+\vec{v})^2 = \vec{u}^2 + 2\vec{u}.\vec{v} + \vec{v}^2$	$(\vec{u}-\vec{v})^2 = \vec{u}^2 - 2\vec{u}.\vec{v} + \vec{v}^2$	$(\vec{u}+\vec{v})(\vec{u}-\vec{v}) = \vec{u}^2 - \vec{v}^2$

III – Autres expressions du produit scalaire:

a) Expression analytique du produit scalaire :

Propriété :

Dans une base orthonormé, si les vecteurs $\vec{u}$ et $\vec{v}$ ont pour coordonnées respectives $\vec{u}\begin{pmatrix}x\\y\end{pmatrix}$ et $\vec{v}\begin{pmatrix}x'\\y'\end{pmatrix}$ on a alors $\vec{u}.\vec{v} = xx' + yy'$

❖ **Exemple :**

Soit $\vec{u}(5\,;\,-4)$ et $\vec{v}(-3\,;\,7)$ deux vecteurs. Calculer le produit scalaire $\vec{u}.\vec{v}$

$\vec{u}.\vec{v} = 5 \times (-3) + (-4) \times 7 = -15 - 28 = -43$

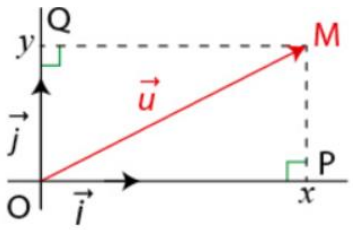

Dans un repère **orthonormé,** soit un vecteur $\vec{u}$ de coordonnées $(x\,;y)$

La **norme du vecteur** $\vec{u}$ notée $\|\vec{u}\|$, est la distance OM.

Elle est égale à $\|\vec{u}\| = \sqrt{x^2+y^2}$ et on note $\|\vec{u}\|^2 = \vec{u}^2 = x^2 + y^2$

En effet, on a d'une part $\vec{u}^2 = \vec{u}.\vec{u} = x^2 + y^2$ et d'autre part $\vec{u}.\vec{u} = \|\vec{u}\|^2$

Dans un plan muni d'un repère orthonormé, si les vecteurs $\vec{u}$ et $\vec{v}$ ont pour coordonnées respectives $\vec{u}\begin{pmatrix}x\\y\end{pmatrix}$ et $\vec{v}\begin{pmatrix}x'\\y'\end{pmatrix}$ on a alors $\vec{u} \perp \vec{v} \Leftrightarrow \vec{u}.\vec{v} = 0 \Leftrightarrow xx' + yy' = 0$

Soit $\vec{u}(5\ ;\ 1)$. Calculer $\|\vec{u}\|$:

Dans une base orthonormée, on donne les vecteurs $\vec{u}(\sqrt{5}-2;-1)$ et $\vec{v}(\sqrt{5}+2;1)$, déterminer si ces vecteurs sont orthogonaux.

b) Développement de $\|\vec{u}+\vec{v}\|^2$ et $\|\vec{u}-\vec{v}\|^2$:

Soit $\vec{u}$, $\vec{v}$ deux vecteurs

$\|\vec{u}+\vec{v}\|^2 = \|\vec{u}\|^2 + 2\vec{u}.\vec{v} + \|\vec{v}\|^2$	$\|\vec{u}-\vec{v}\|^2 = \|\vec{u}\|^2 - 2\vec{u}.\vec{v} + \|\vec{v}\|^2$

c) Expressions du produit scalaire à l'aide de normes :

$\vec{u}.\vec{v} = \frac{1}{2}\left(\|\vec{u}\|^2 + \|\vec{v}\|^2 - \|\vec{u}-\vec{v}\|^2\right)$	$\vec{u}.\vec{v} = \frac{1}{2}\left(\|\vec{u}+\vec{v}\|^2 - \|\vec{u}\|^2 - \|\vec{v}\|^2\right)$

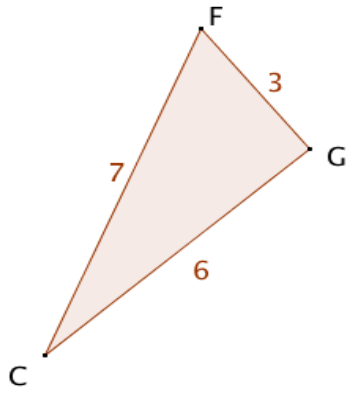

❖ **Exercice application :**

ABC est un triangle tel que : $CG = 6$, $CF = 7$, $FG = 3$, Calculer $\overrightarrow{CG}.\overrightarrow{CF}$.